Niveau 6ème

Mathématiques

Périmètre et Aire

Partie 1

Activité 1

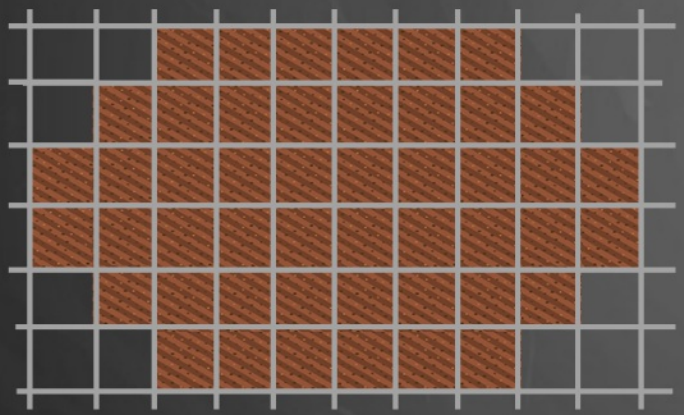

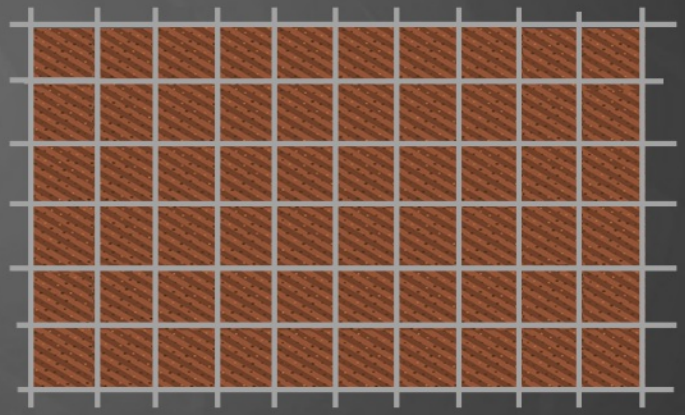

Au début du printemps, un jardinier doit entretenir deux plate-bandes (partie du jardin) : il doit les clôturer par un grillage et y semer du gazon.

Activité 1 (suite)

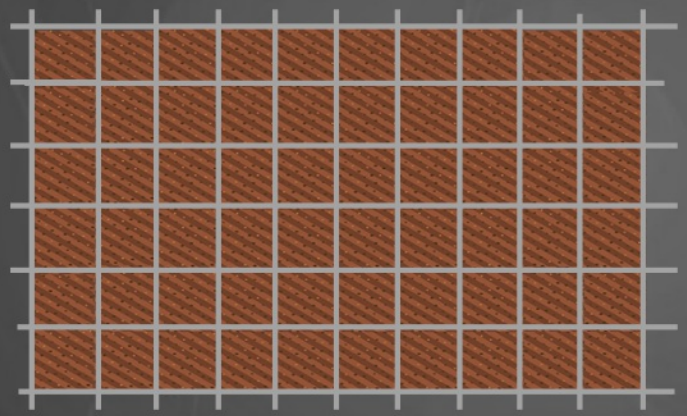

Rectangle	Longueur	Largeur	Périmètre	Aire

Activité 2 : Le triangle rectangle

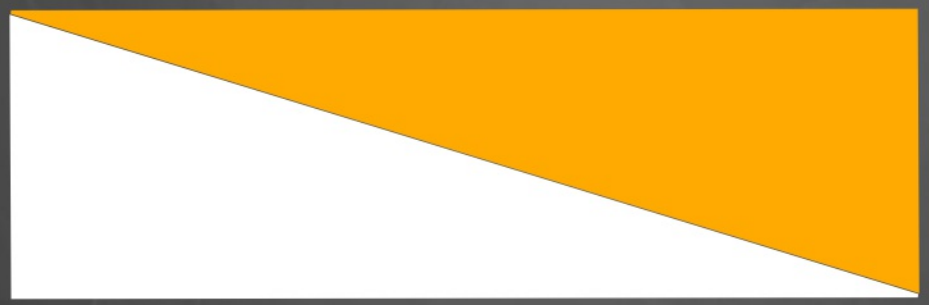

Largeur Longueur

Activité 3

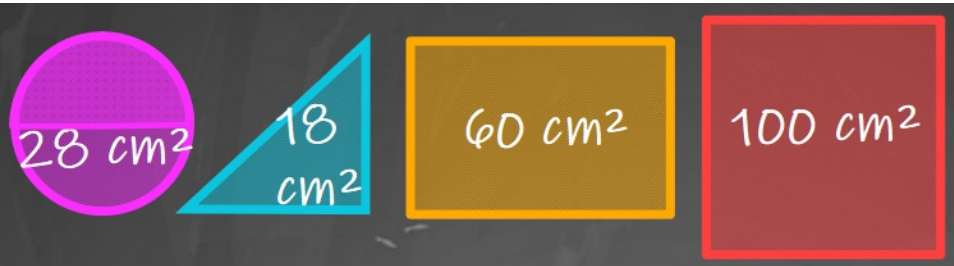

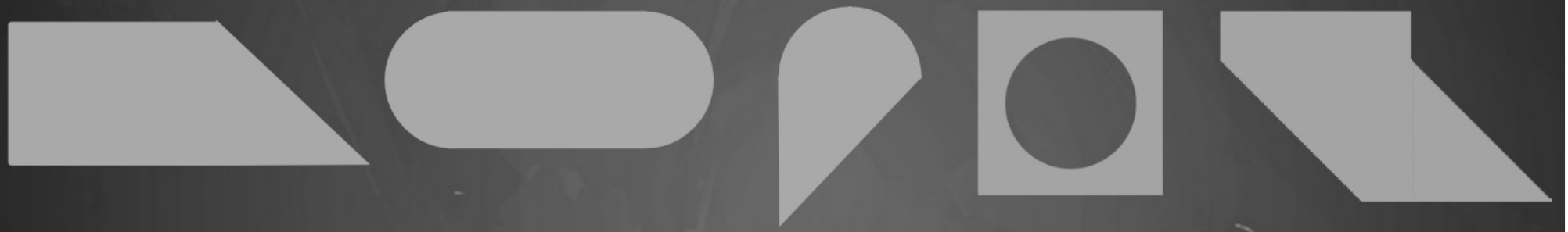

À retenir

- Périmètre
- Aire
- Formules
- Découpage et recollement

Questions Flash

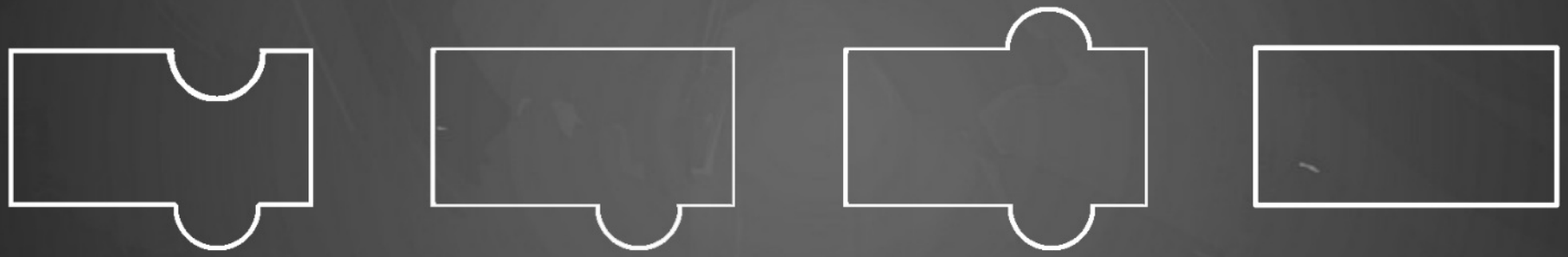

Quelles sont les figures ayant la même aire ?
Quelles sont celles ayant le même périmètre ?

Questions Flash

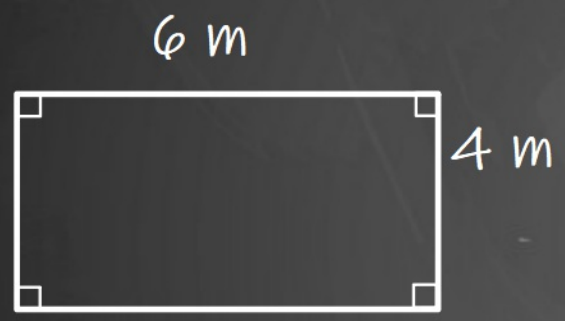

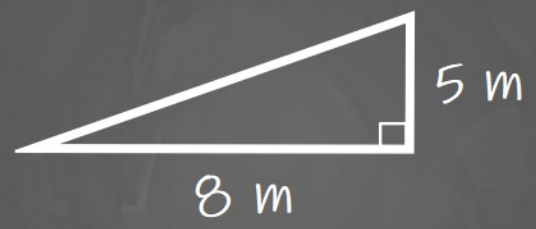

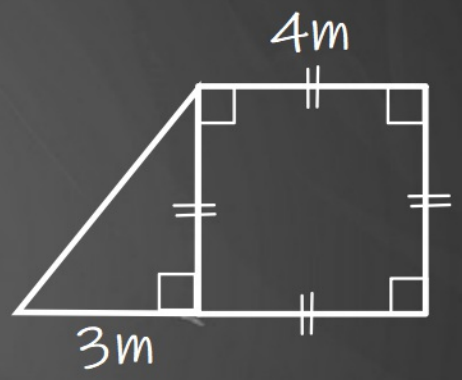

Donner les aires des figures suivantes

Classe de 6ème

Mathématiques

LA MAISON Lumni

lumni.fr

à bientôt

Nicolas et Cyril